ZNAK WIĘKSZOŚCI, MNIEJSZOŚCI I RÓWNOŚCI

- zadanie 6 -

Dorysuj tyle rzeczy, aby każdy rysunek zgadzał się z podpisem.

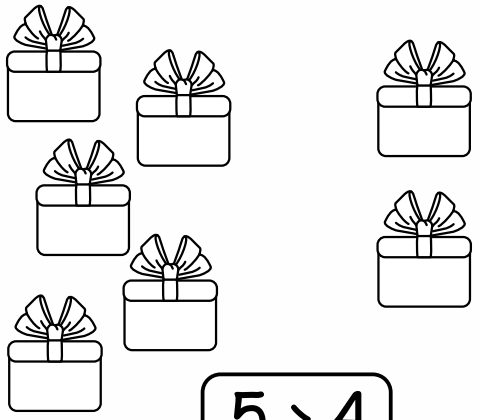

5 > 4

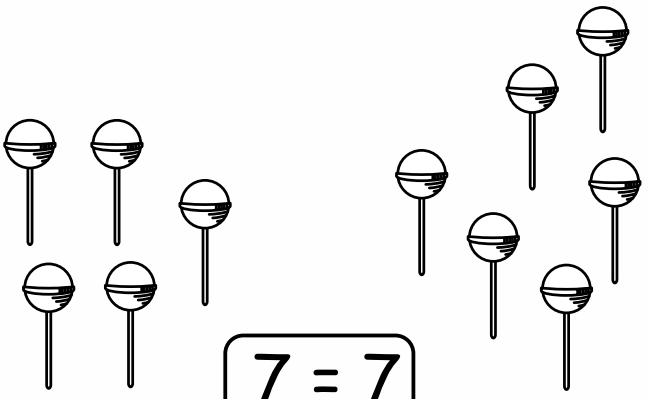

7 = 7

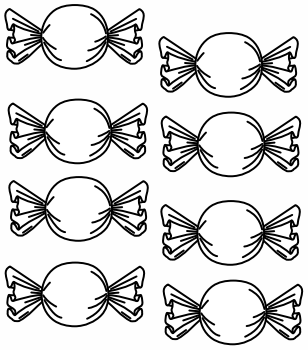

4 < 8

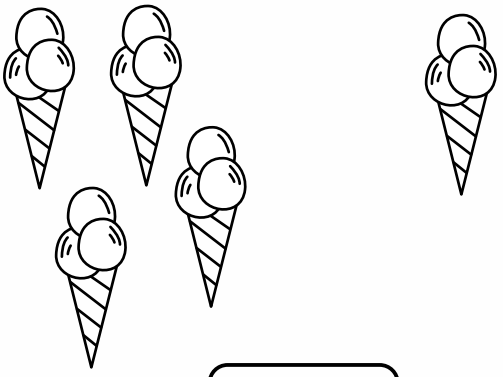

4 > 3

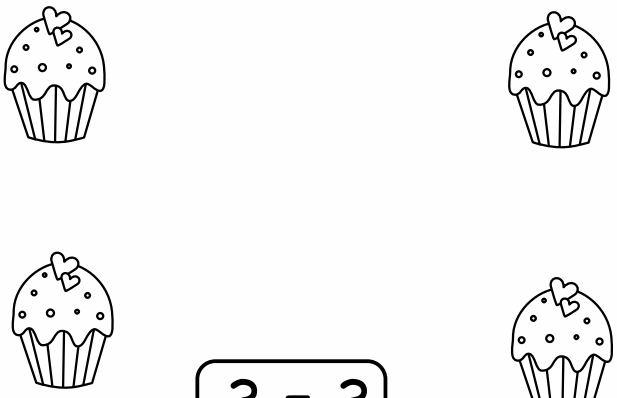

3 = 3

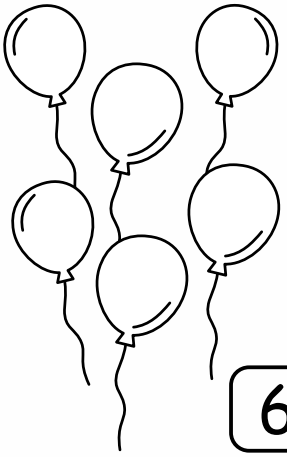

6 > 2