ZEGAR - odpowiedzi -

Odczytaj godzinę na pierwszym zegarze i napisz ją pod zegarem.
Na drugim zegarze zaznacz godzinę później i napisz ją pod zegarem.
Na trzecim zegarze zaznacz dwie godziny później od zegara numer dwa i napisz tą godzinę pod zegarem.

1

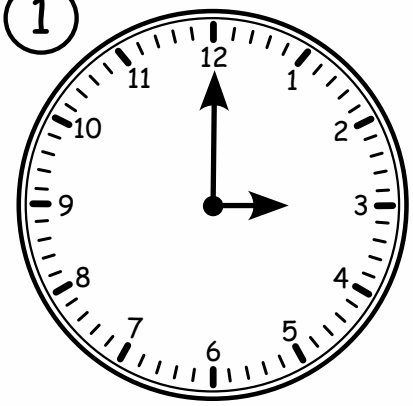

3.00

2

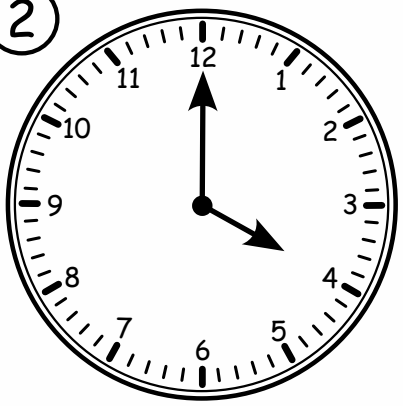

4.00

3

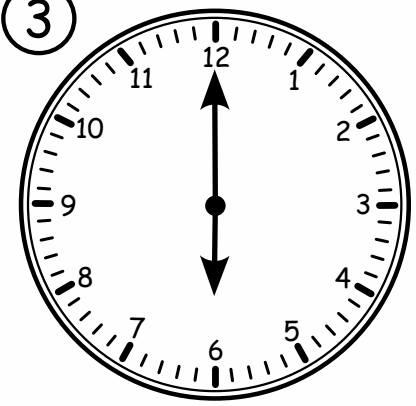

6.00

1

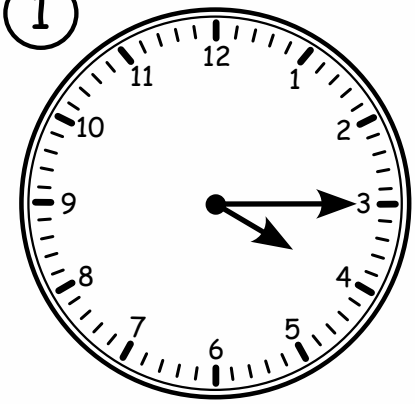

4.15

2

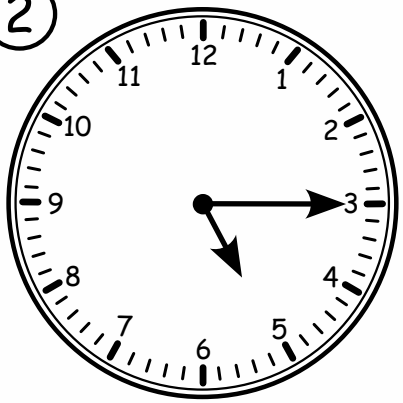

5.15

3

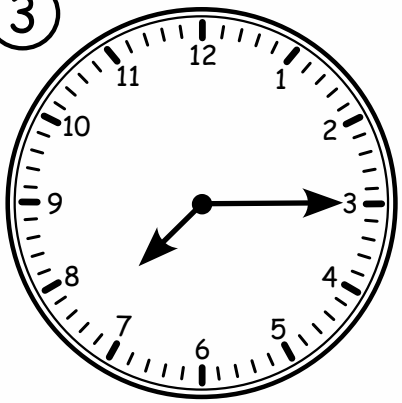

7.15

1

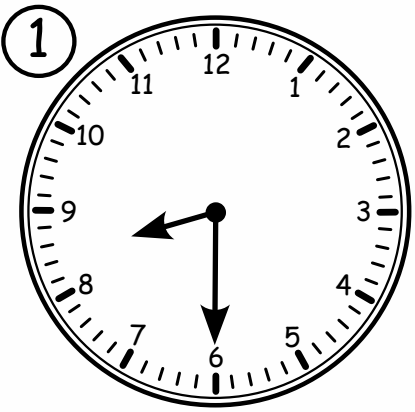

8.30

2

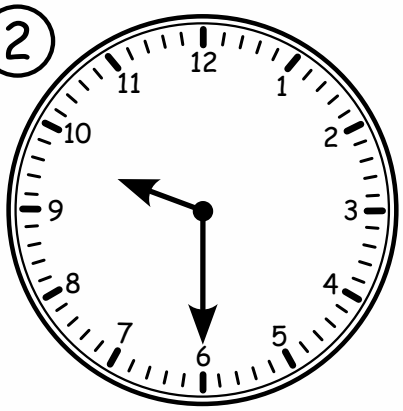

9.30

3

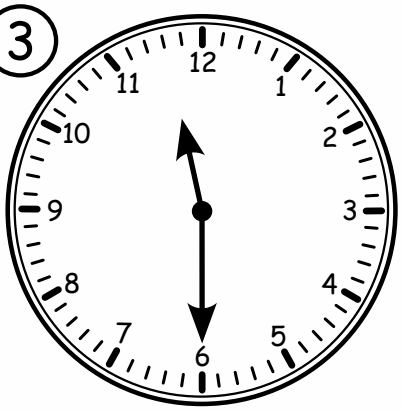

11.30

loveschool.pl